Plan de trabalh
de diluns 12 a divendres 22 d'octòbre
CE2

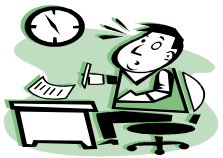

Numération *Compétences*		*S'entraîner*	*Approfondir*
Connaître les nombres, savoir les écrire et les nommer.		N1_2	N1_3
Comparer/ranger/encadrer/utiliser les signes < et >		N2_2	N2_3

Problèmes *Compétences*	*Commencer*	*S'entraîner*	
Repérer et prélever les données utiles/retirer des données inutiles.	C18_1	C18_2	

Géométrie *Compétences*		*S'entraîner*	*Approfondir*
Reconnaître que des droites sont parallèles.		G10_2	G10_3

Technique opératoire *Compétences*		*S'entraîner*	*Approfondir*
Addition de deux entiers.		C7_2	C7_3

Mesure *Compétences*	*Commencer*	*S'entraîner*	
Lire l'heure	M3_1	M3_2	

Pichon nom :

12								
11								
10								
9								
8								
7								
6								
5								
4								
3								
2								
1								
	L11	M12	J14	V15	L18	M19	J21	V22

Ce que je pense de mon travail :

L'avis du maître :

Numeracion

N1_2
Escriu en letras los nombres seguents (una linha per nombre) :
101 / 359 / 777 / 500 / 994

N1_3
Pour comprendre les mathématiques CE2, p. 22, exercici 3.
Escriu cada nombre a la plaça que cal.

N2_2
Ordena los nombres seguents dins l'òrdre descreissent (del mai bèl al mai pichon).

N2_3
Complèta amb <, > o =

99 ….. 250	14 ….. 41	18 + 81 ….. 81 + 18
175 ….. 571	379 ….. 397	99 ….. 250

Problèmas

C18_1
Luciano Vista es vengut cantar acompanhat de 8 musicians. Cantèt 12 cançons abans la pausa e 14 aprèp. 485 personas paguèron lor plaça 15 € e 35 convidats son dintrats a gratis.
Los organizaires del concèrt vendèron 190 CD.

1) Quantes d'espectators assistèron al concèrt ?
2) Quantas de cançons cantèt Luciano Vista ?

Sens resòlvre lo problèma :
- soslinha en roge las donadas utilas per respondre a la primièra question,
- soslinha en verd las donadas utilas per respondre a la segonda question.

C18_2
Pour comprendre les mathématiques CE2, p. 64, exercici 1.

Geometria

G10_2
Traça :
- la drecha roja parallèla a BC que passa per A,
- la drecha blava perpendiculara a BC que passa per A.

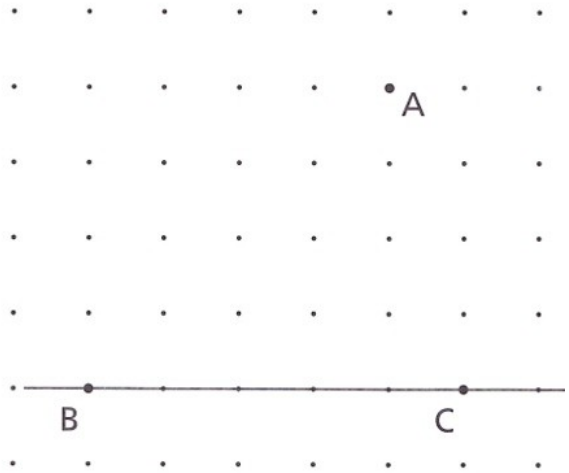

G10_3

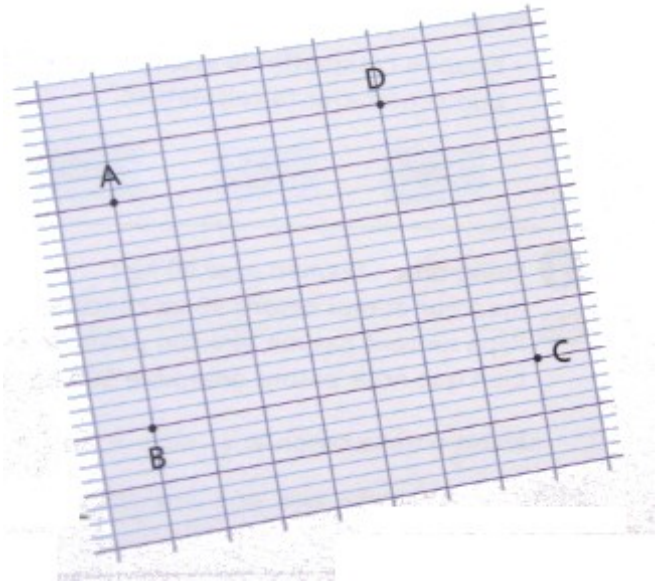

(consigna sus la pagina seguenta)

Traça :

- una drecha roja que passa pel punt C e qu'es parallèla a AB,
- una drecha blava que passa pel punt D e qu'es parallèla a BC.

Tecnique operatòria

C7_2

Pausa e calcula (una chifra per carrèu) :

- 154 + 68
- 631 + 178

C7_3 :

Pausa e calcula (una chifra per carrèu) :

- 53 + 259 + 602
- 382 + 2 + 318

Mesura

M3_1

Son 16 h 15 a Paris. Escriu l'ora que es ara dins d'autras vilas del mond.

Paris	New-York	Terre-Neuve	Bagdad	Pékin
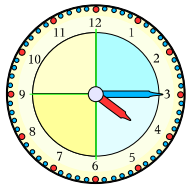	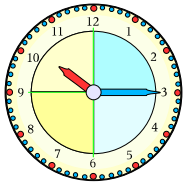	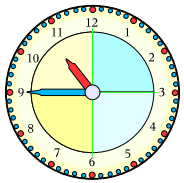	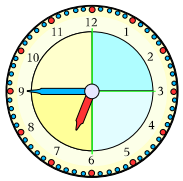	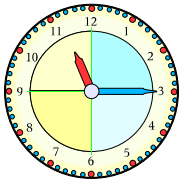
16 h 15				

M3_2

Obsèrva los quadres e legís l'ora. De que se passa quand passam de l'ora del matin a l'ora del vèspre ?

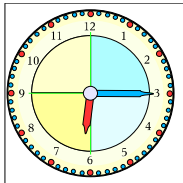	Matin : 6 h 15 Soir : 18 h 15	Matin : 5 h 45 Soir : 17 h 45	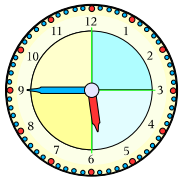